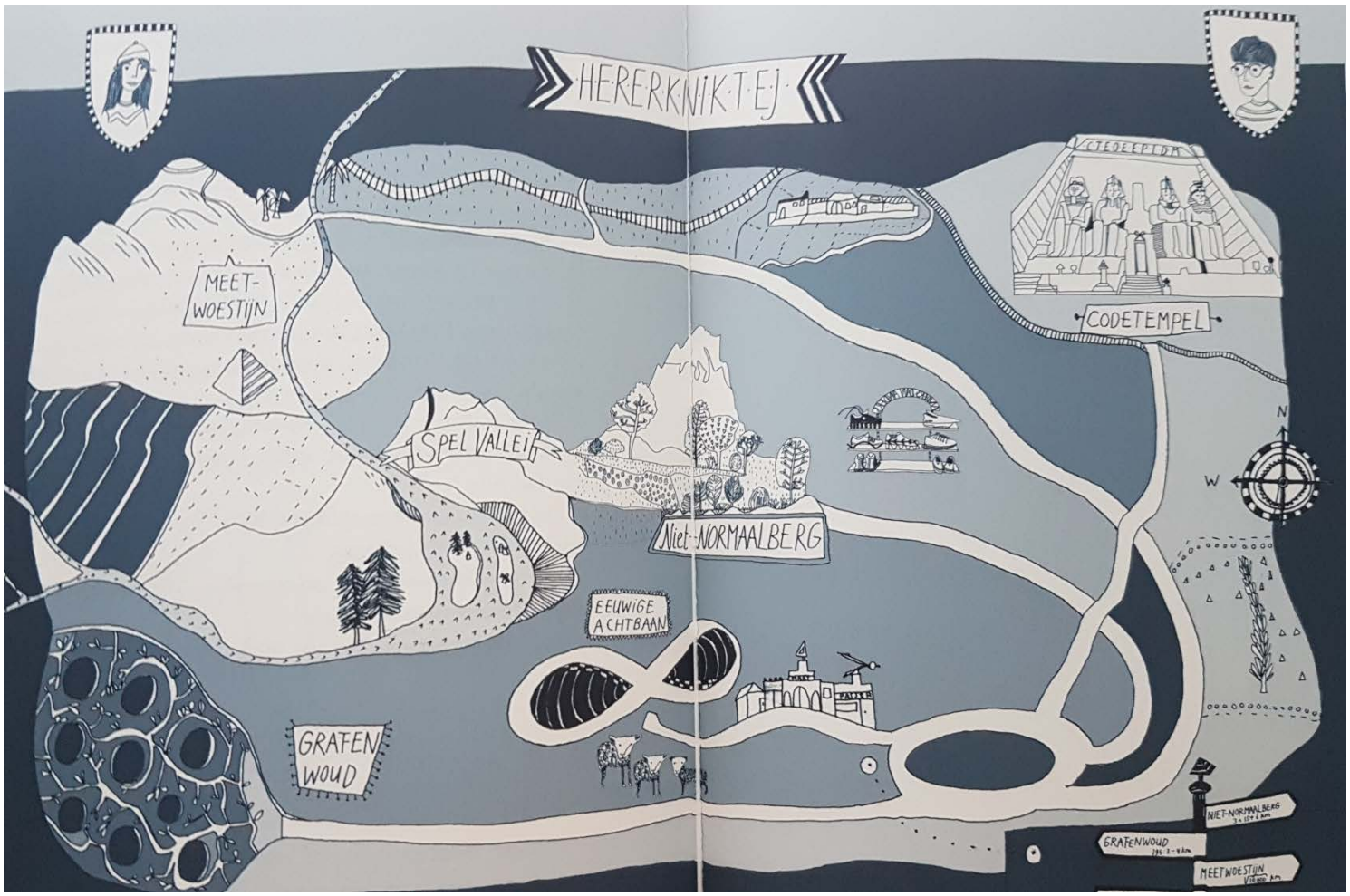

'Het Rekenrijk' Opdrachtenboek

Naam:

1.

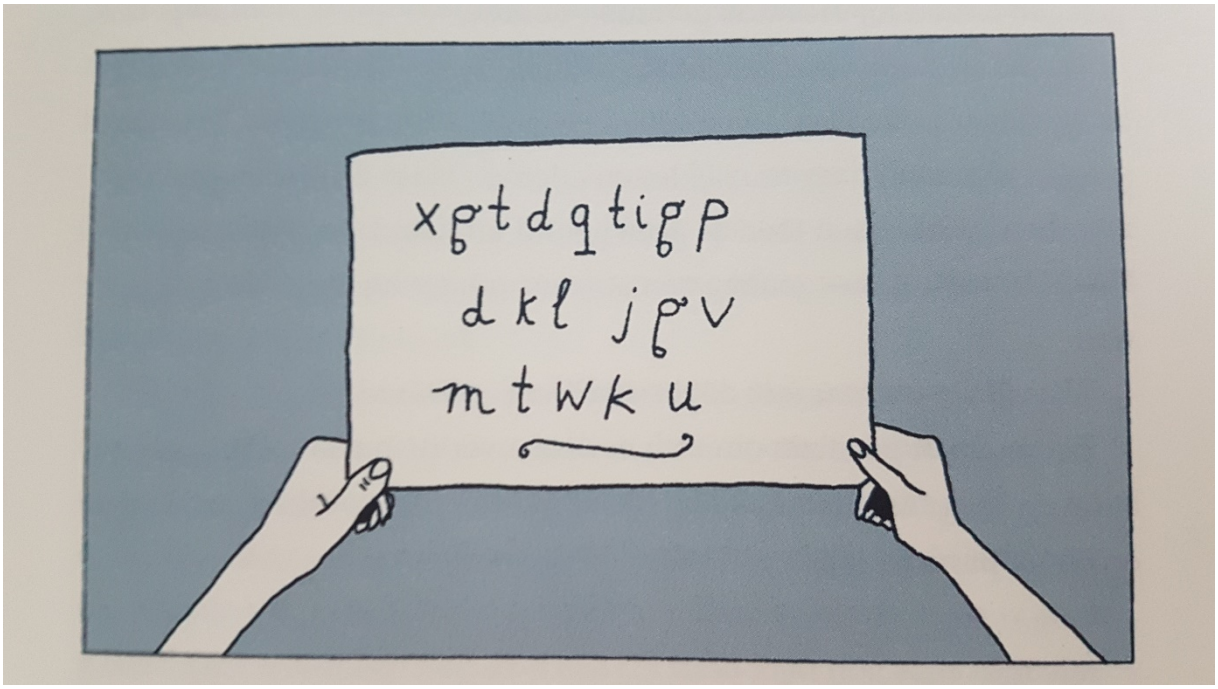

Een lokaal vol geheimen

Weet jij welke boodschap er staat op het briefje van mevrouw Hermans?

2.

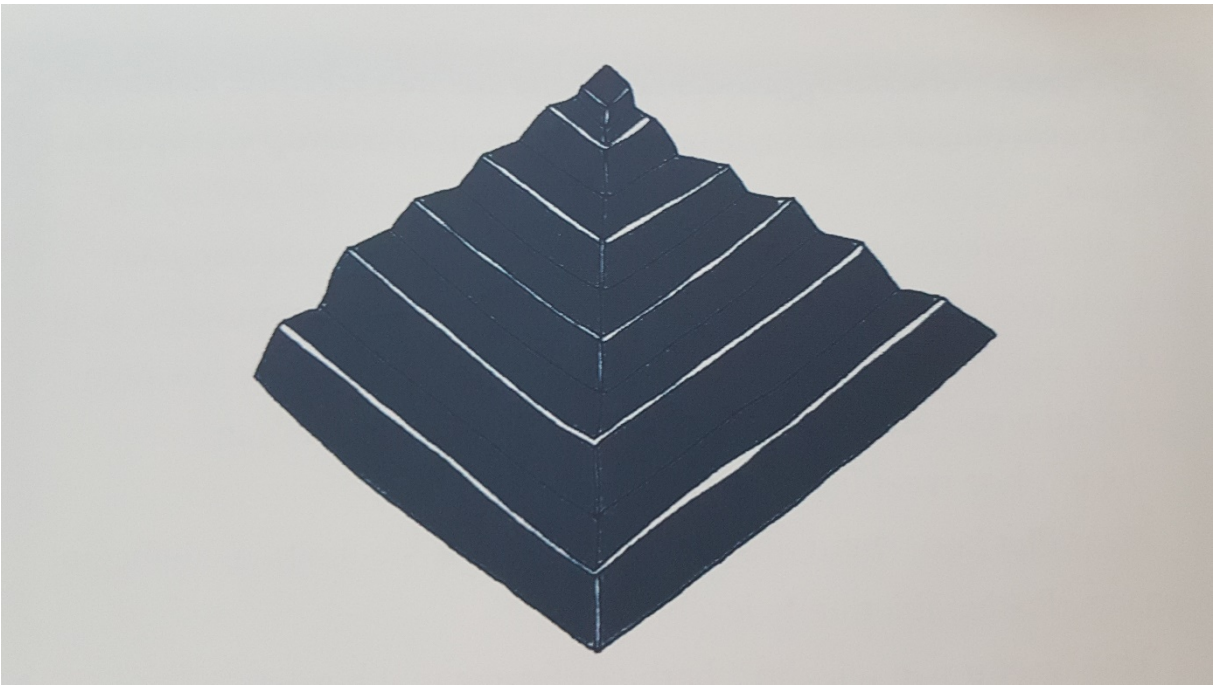

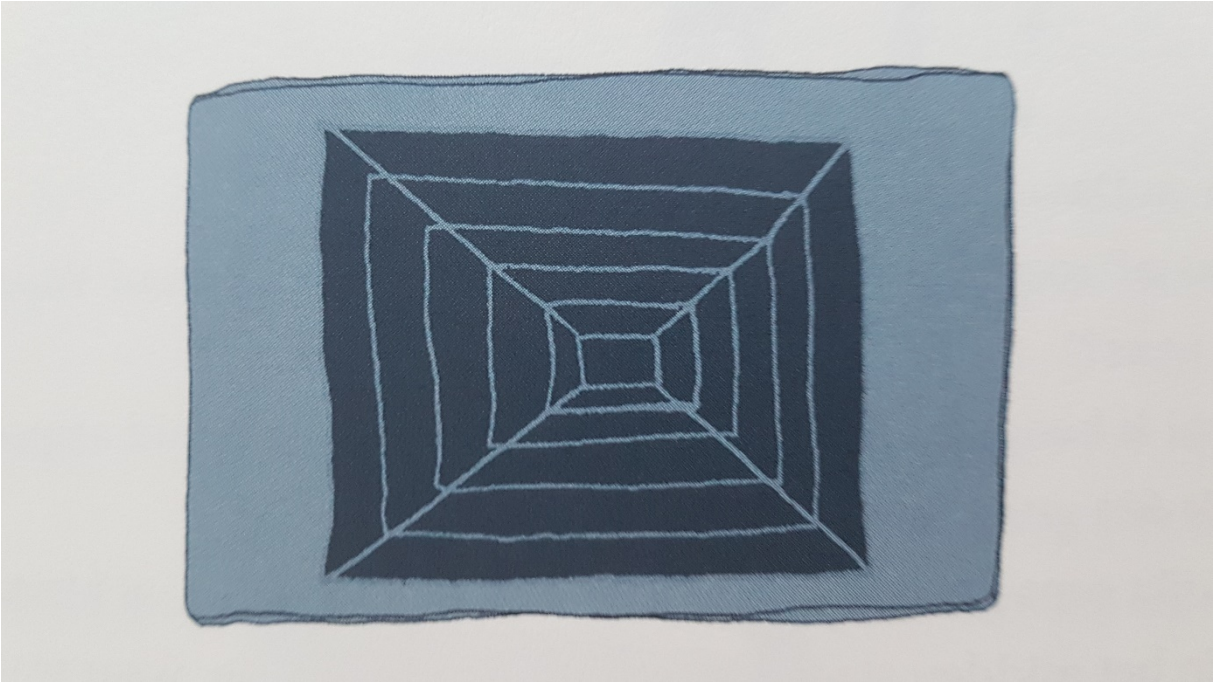

De trappiramide

De trappiramide bestaat uit 6 lagen. Weet jij uit hoeveel bouwstenen de trappiramide bestaat?

3.

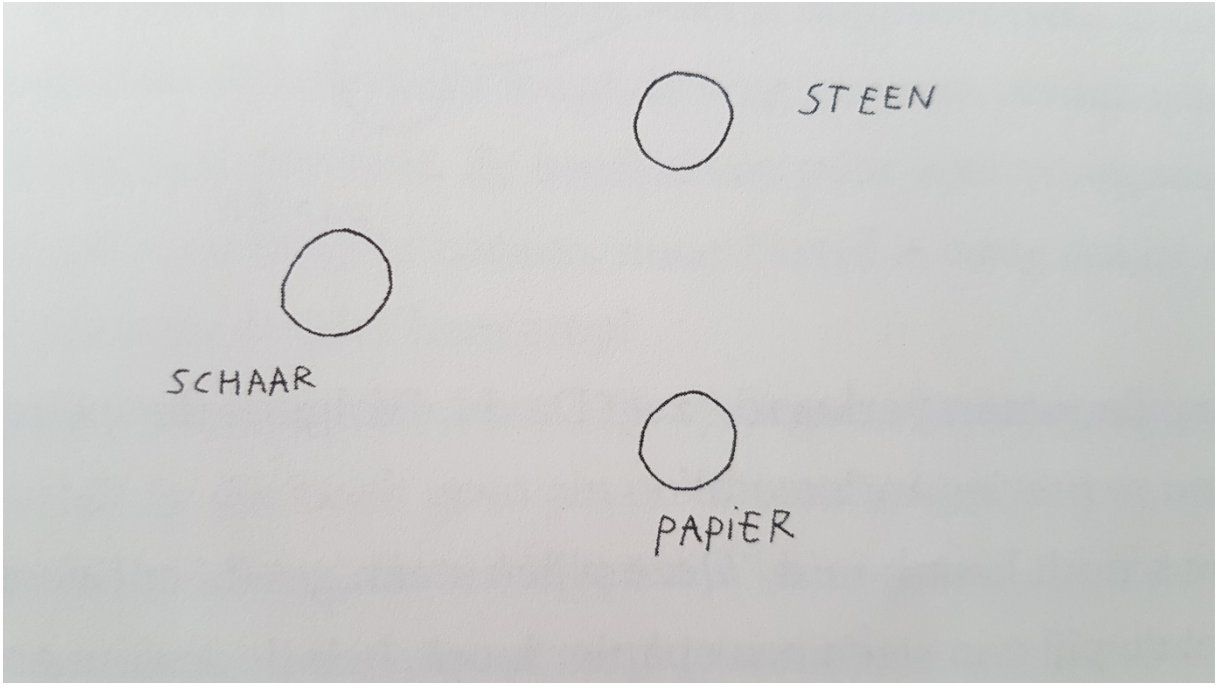

Steen, papier, schaar

Oké doe maar mee. 3,2,1 welke kies jij? Heb jij van Tan gewonnen?

4.

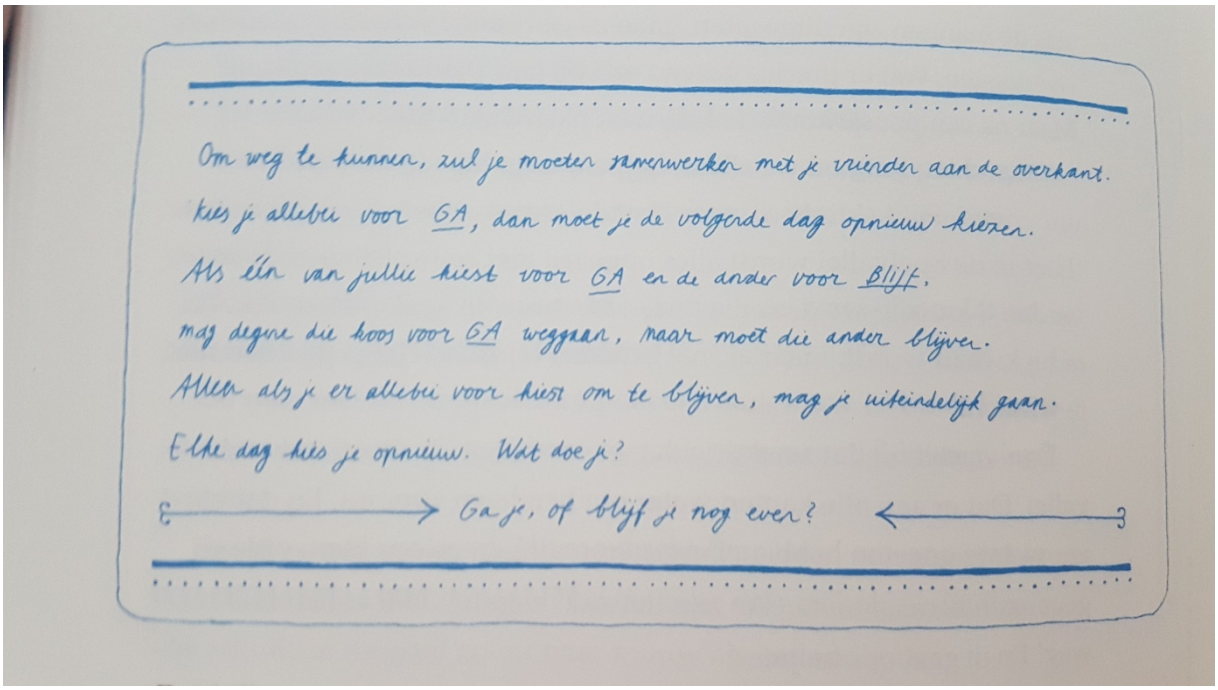

Ga je of blijf je nog even?

David drukt op *BLIJF*. Welke gevolgen kan dit voor David hebben? Hoe groot is de kans dat David weg mag van het eiland? Noteer dit in een breuk en in procenten.

Om weg te kunnen, zul je moeten samenwerken met je vrienden aan de overkant.
Kies je allebei voor GA, dan moet je de volgende dag opnieuw kiezen.
Als één van jullie kiest voor GA en de ander voor BLIJF,
mag degene die koos voor GA weggaan, maar moet die ander blijven.
Alleen als je er allebei voor kiest om te blijven, mag je uiteindelijk gaan.
Elke dag kies je opnieuw. Wat doe je?
Ga je, of blijf je nog even?

'Om weg te kunnen, zul je moeten samenwerken met je vrienden aan de overkant. Kies je allebei voor GA, dan moet je de volgende dag opnieuw kiezen. Als één van jullie kiest voor GA en de ander voor BLIJF, mag degene die koos voor GA weggaan, maar moet die ander blijven. Alleen als je er allebei voor kiest om te blijven, mag je uiteindelijk gaan. Elke dag kies opnieuw. Wat doe je? Ga je, of blijf je nog even?'

Antwoord:

5.

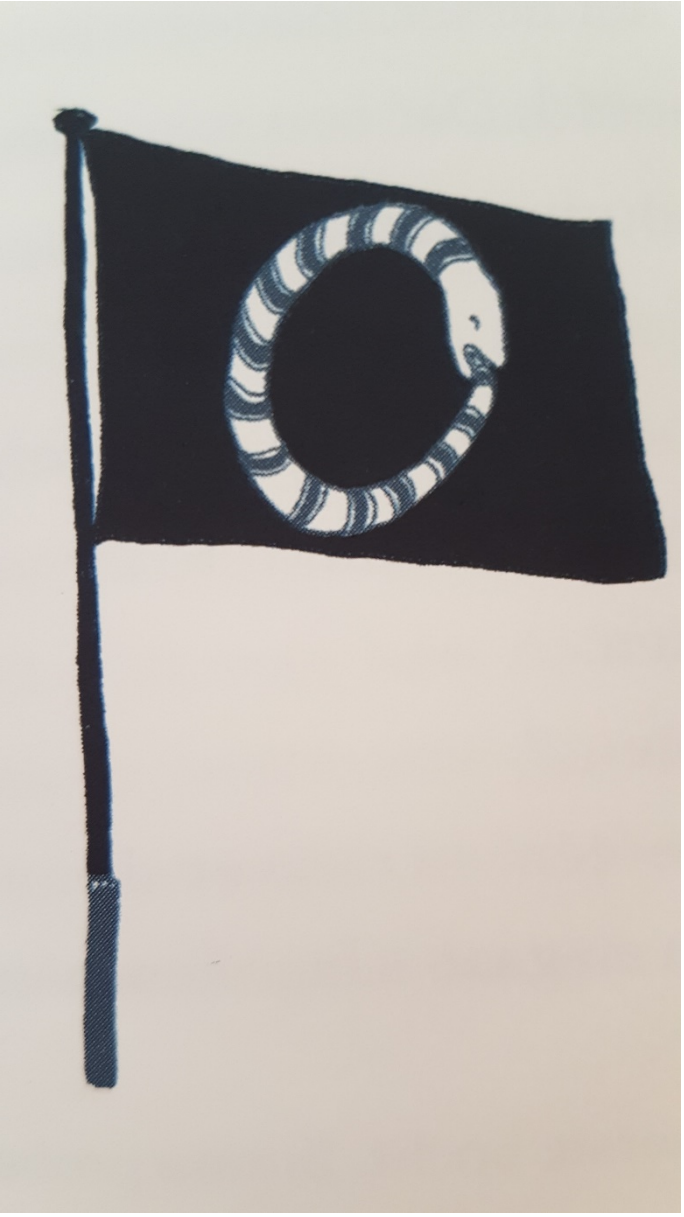

De Eeuwige Achtbaan

Tijdens de race wordt er bij iedere ronde steeds gezwaaid met deze vlag. De vlag geeft aan hoeveel rondes er nog volgen. Weet hoeveel rondjes er nog gereden moeten worden?

6.

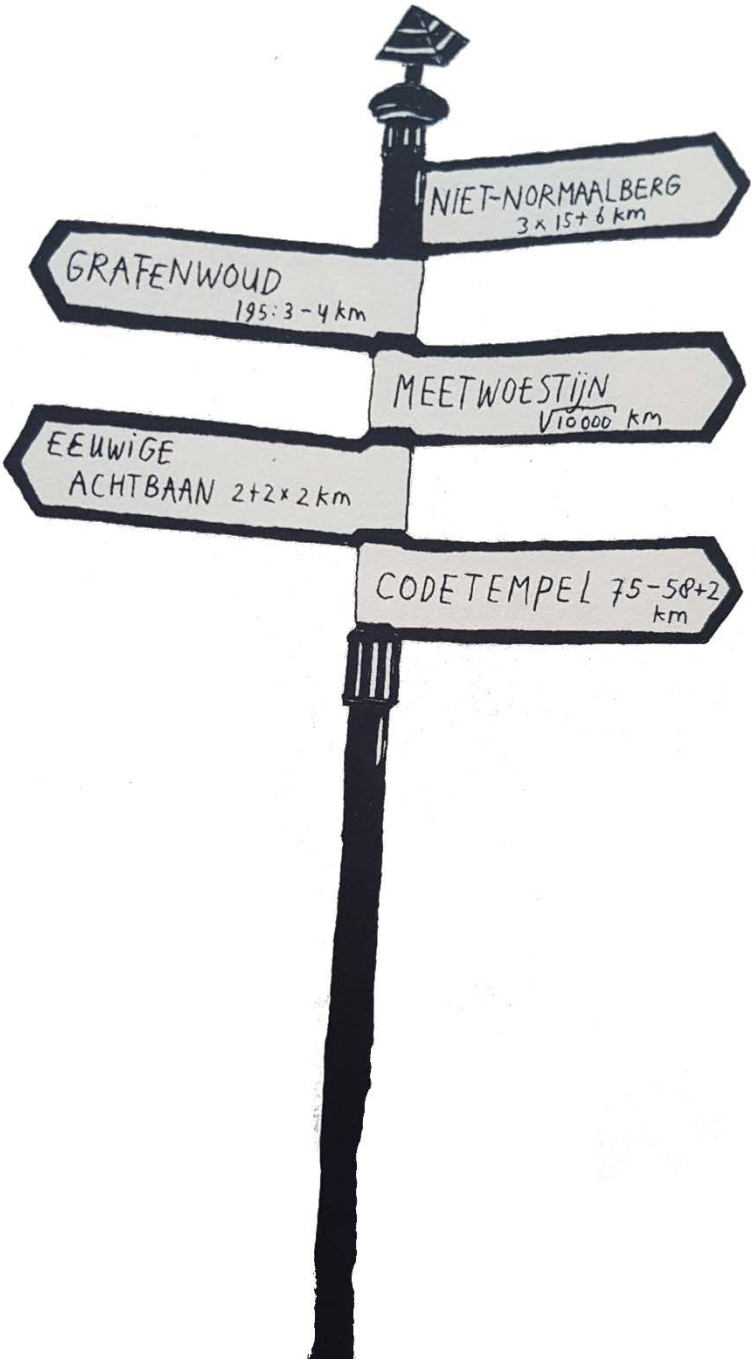

Een wegwijzer

Emma en David komen een verkeersbord tegen.

- Hoeveel kilometer is het naar de Niet-Normaalberg?

- Hoeveel kilometer is het naar het Grafenwoud?

- Hoeveel kilometer is het naar de Meetwoestijn?

- Hoeveel kilometer is het naar de Eeuwige Achtbaan?

- Hoeveel kilometer is het naar de Codetempel?

7.

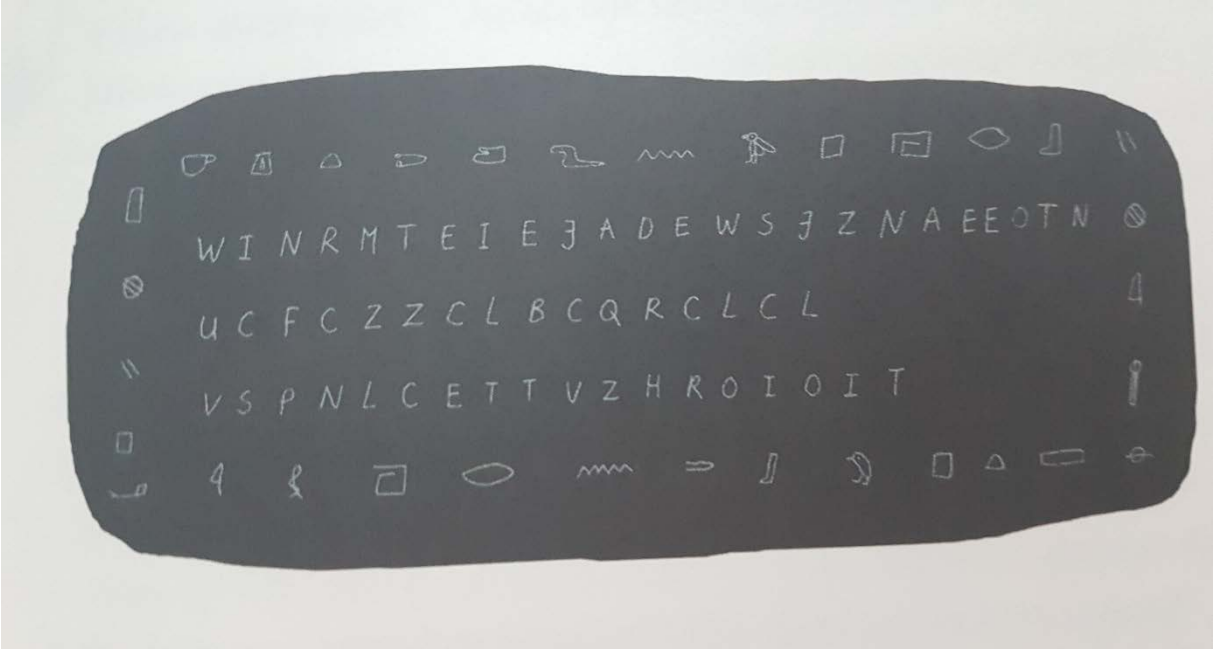

De Codetempel

Alle letters in de bovenste regel vormen een boodschap. Weet jij wat de boodschap is?